TRAZOIDE. Dibujo técnico y geometría por Antonio Castilla

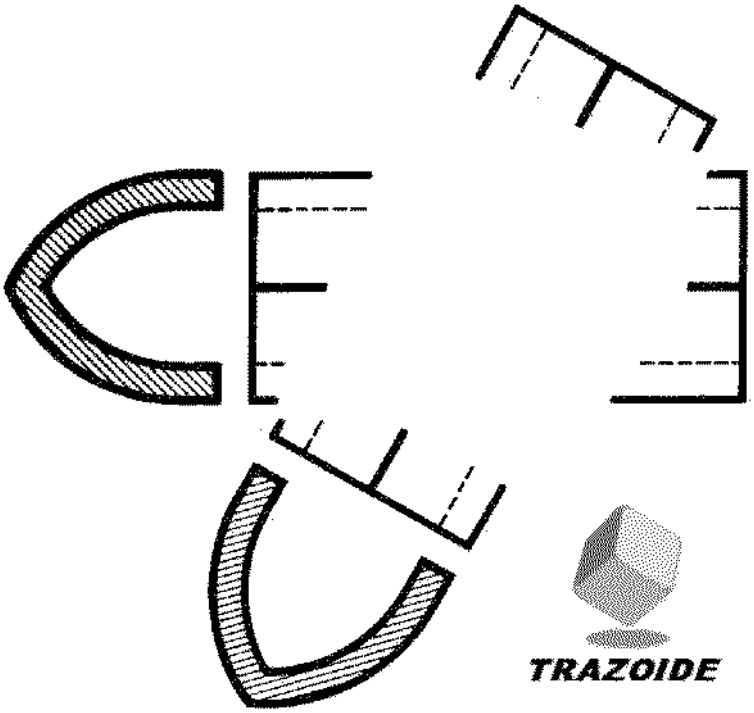

Dada la representación en proyección diédrica de la figura, completar sobre el dibujo la intersección entre las dos naves abovedadas. Dejar sin borrar las líneas auxiliares utilizadas para obtener la intersección.

SOLUCIÓN

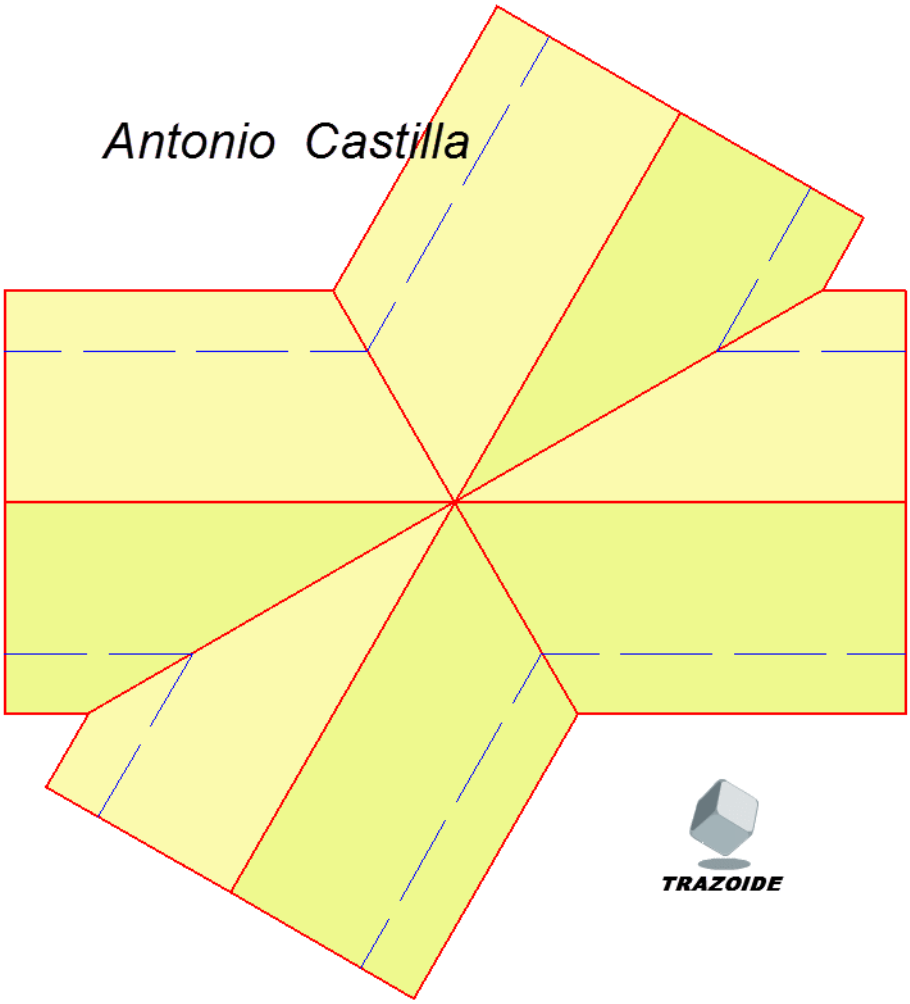

Las intersecciones entre las bóvedas, por ser iguales, son las bisectrices de los ángulos que forman sus paredes al intersceptarse.

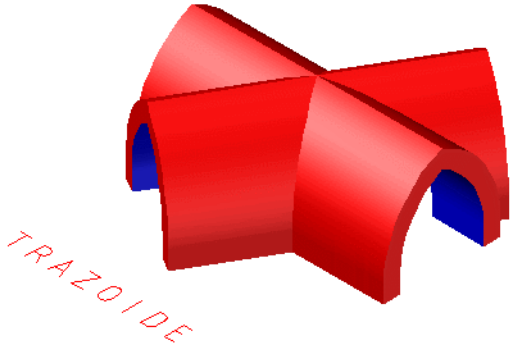

Esta es una animación para apreciar su forma :

Y aquí la parte superior e inferior sombreada :

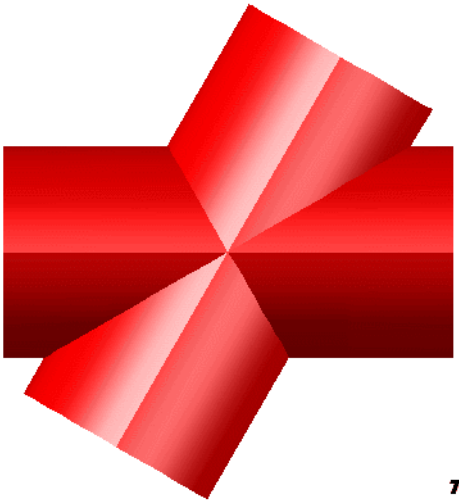

TRAZOIDE

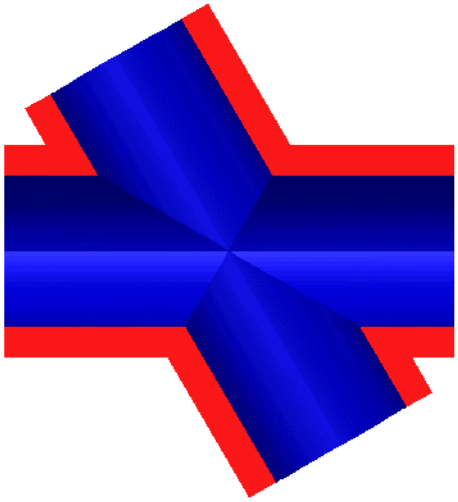

TRAZOIDE

PARA PLANTEAR DUDAS IR AL FORO

PARA VER EXPLICACIONES EN VÍDEOS IR A LA SECCIÓN DE VÍDEOS

PARA EJERCICIOS DE CAD IR A CAD

PARA BUSCAR O COMPRENDER ALGÚN TÉRMINO IR A LA WIKI

Desde 2006 hasta hoy, Antonio Castilla | antoniocastilla ARROBA trazoide . com